Установите соответствие между графиками функций и формулами, которые их задают.

ГРАФИКИ

А)

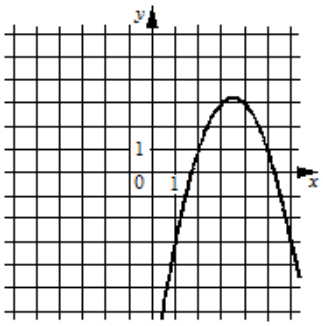

Б)

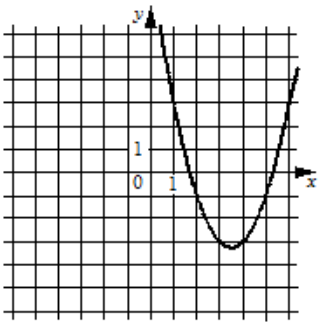

В)

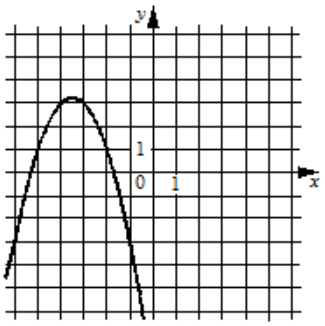

ФОРМУЛЫ

1)	$y = x^2 - 7x + 9$	**2)**	$y = -x^2 - 7x - 9$	**3)**	$y = -x^2 + 7x - 9$